Математика с увлечением

1 группа

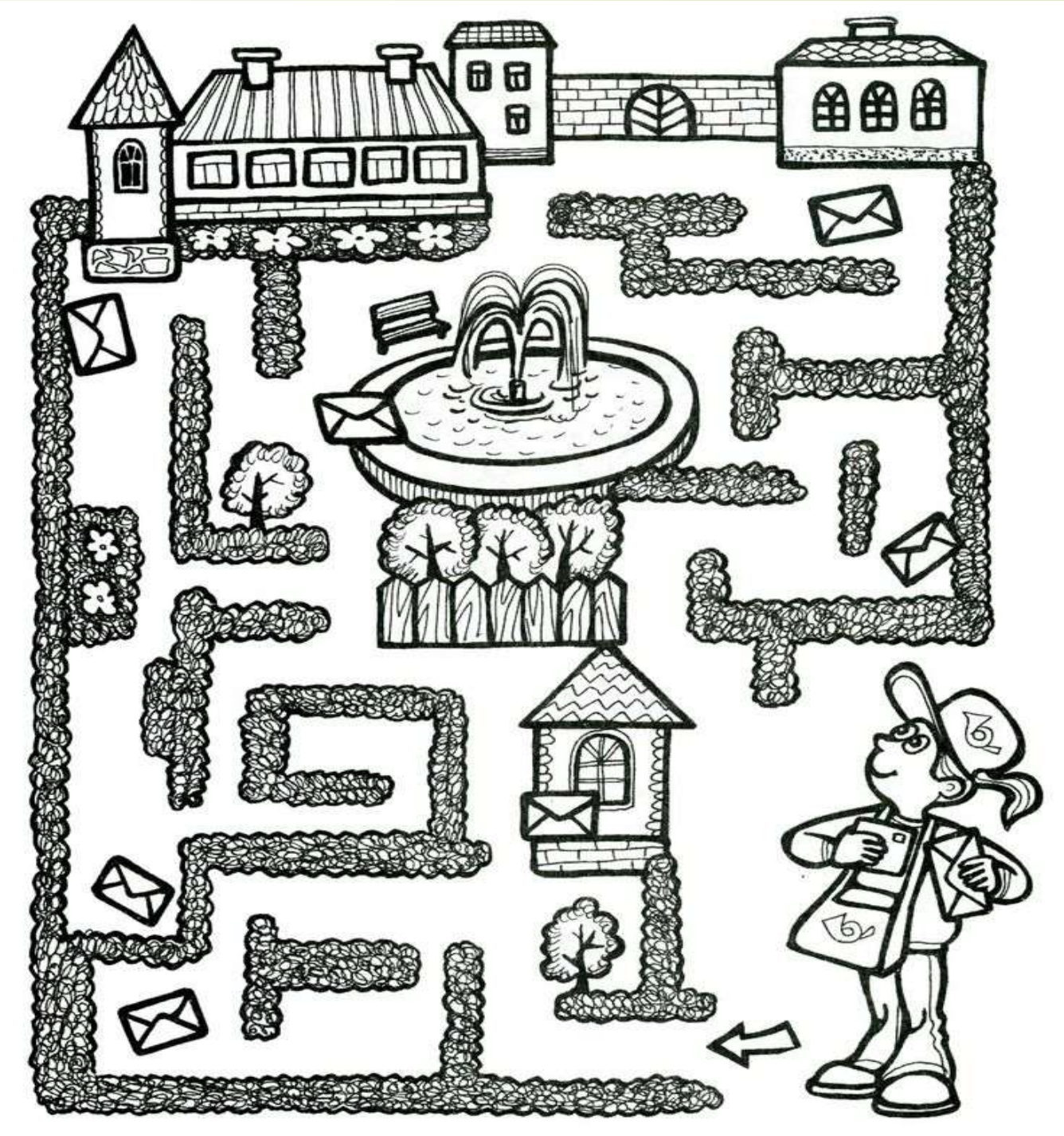

Помоги почтальону найти потерянные письма. Проведи по дороге Сколько их ?

Посчитай письма у почтальона

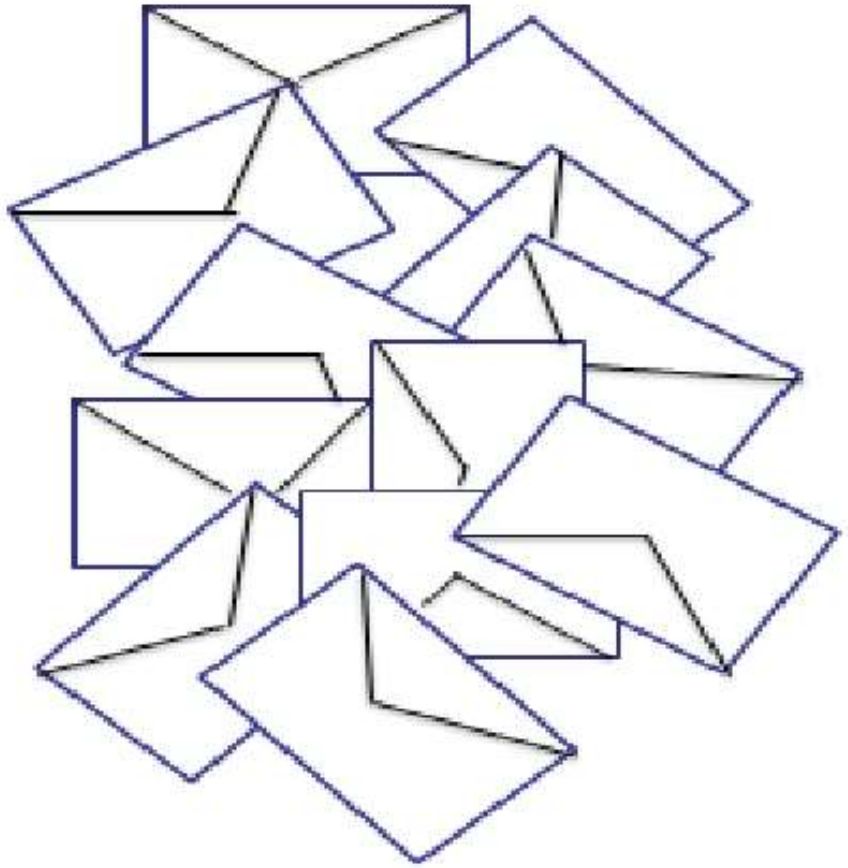

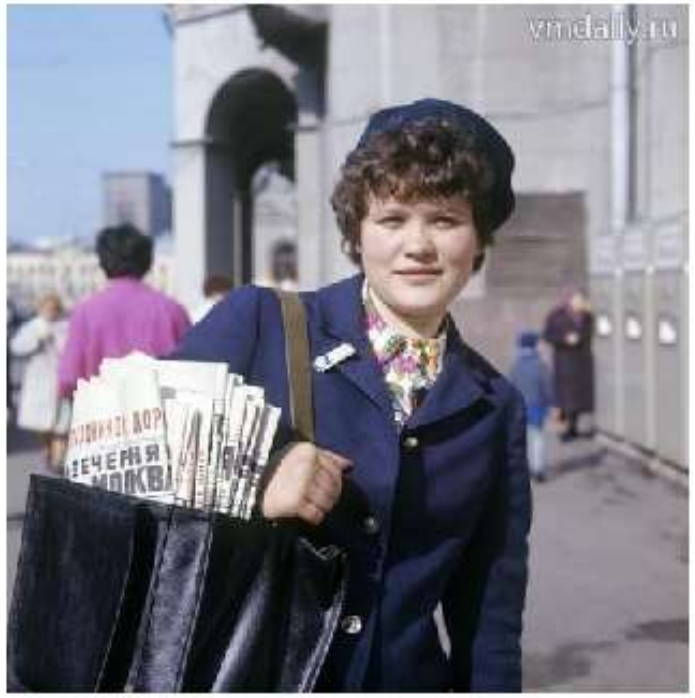

Разложи письма в почтовые ящики.

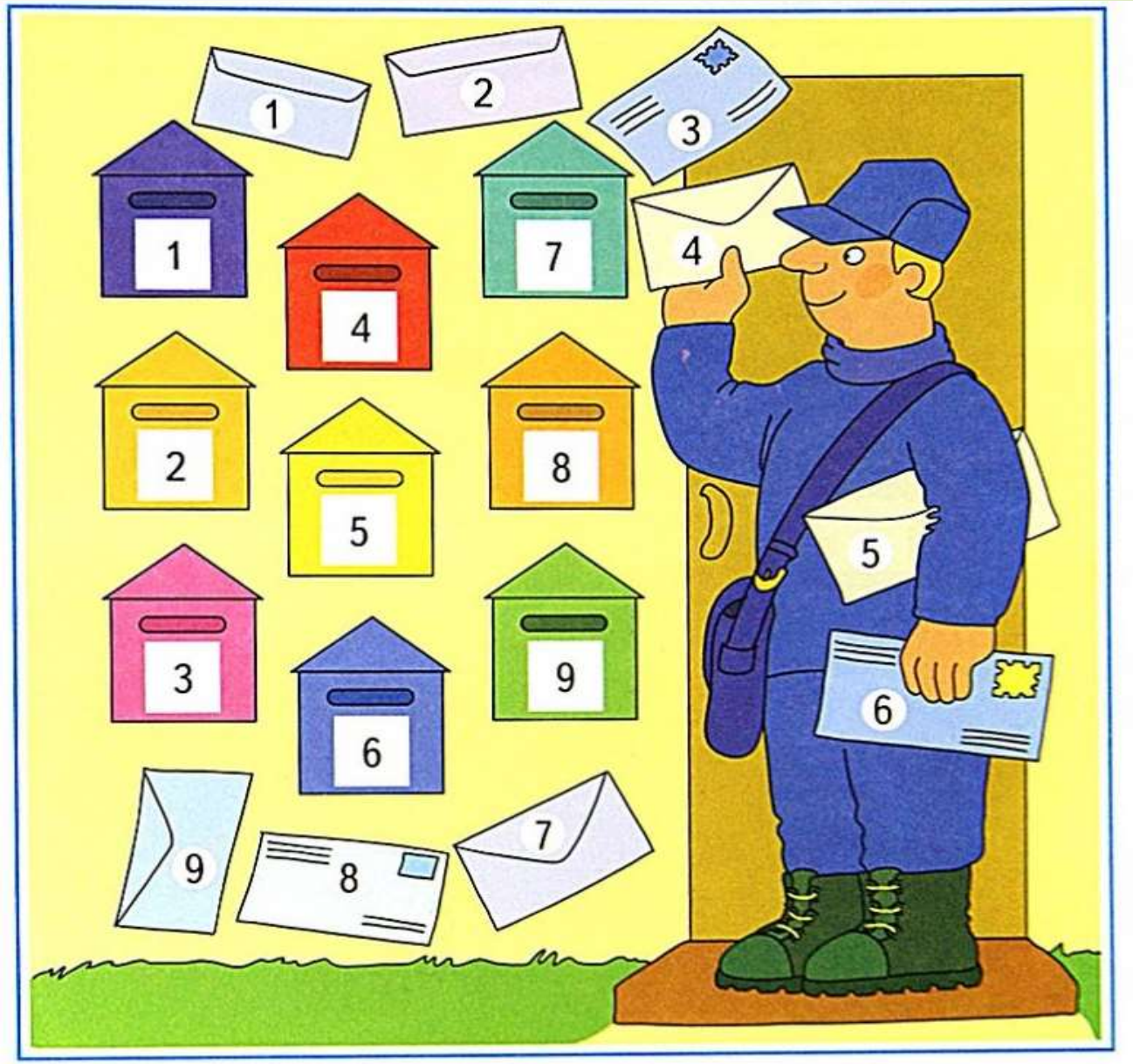

(пример: письмо номер девять в зелёный ящик с цифрой девять)

Какая марка?

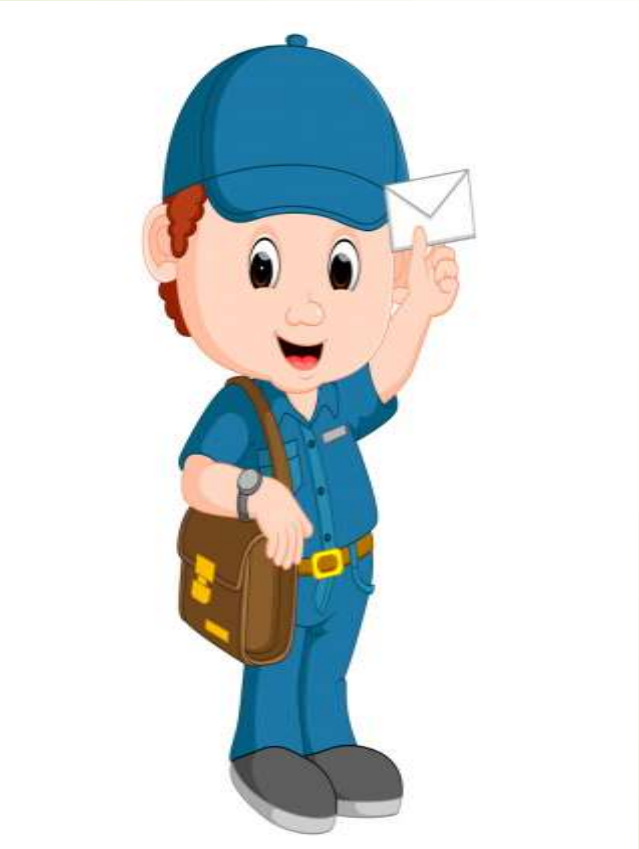

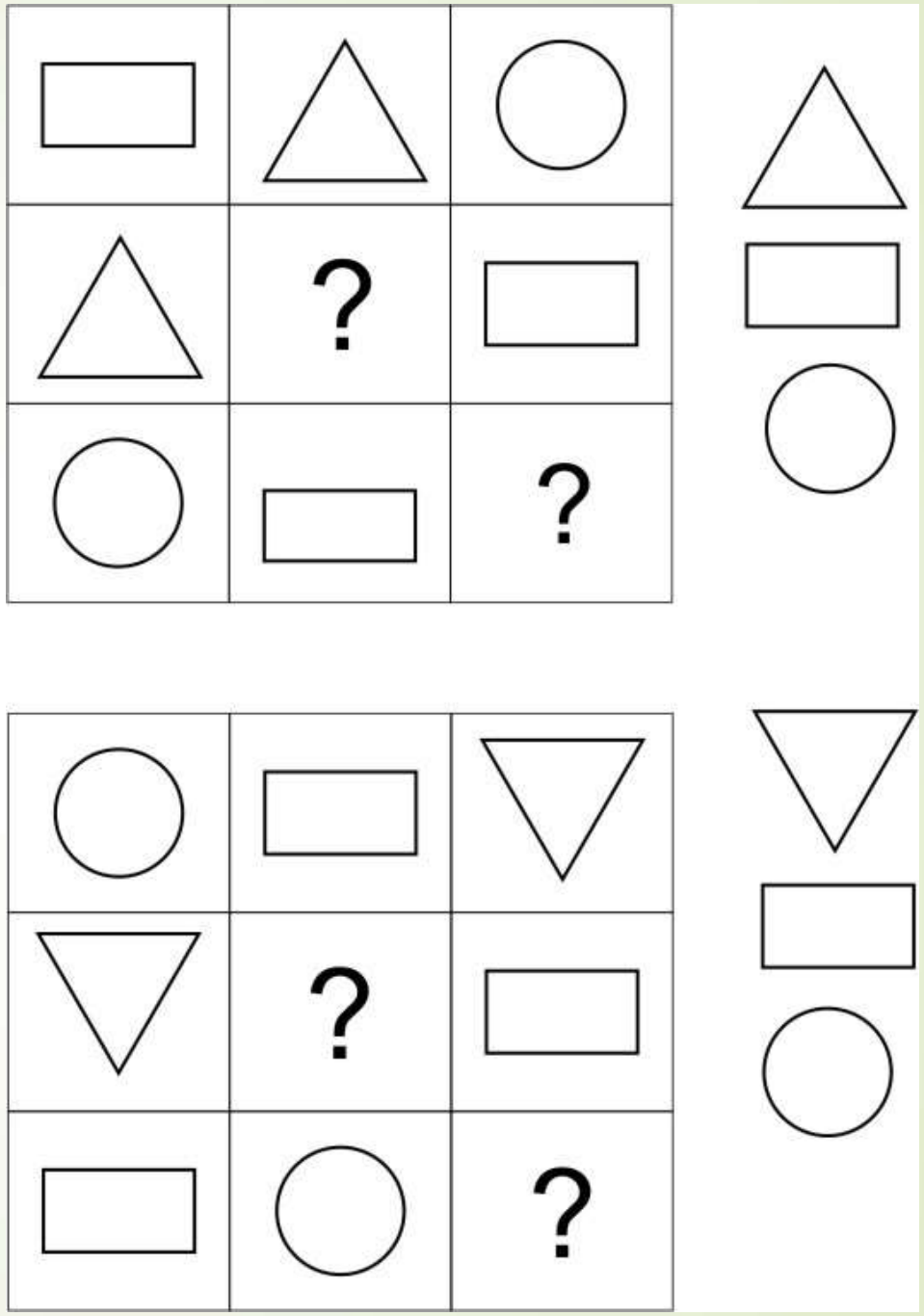

Древнее рисуночное письмо

(расшифруй слова)

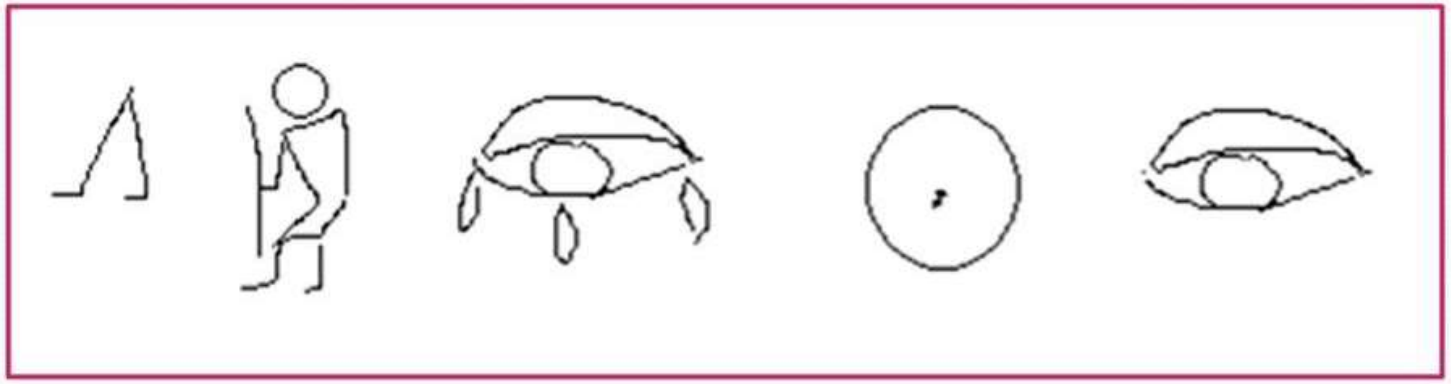

идти старость плакать солнце глаз

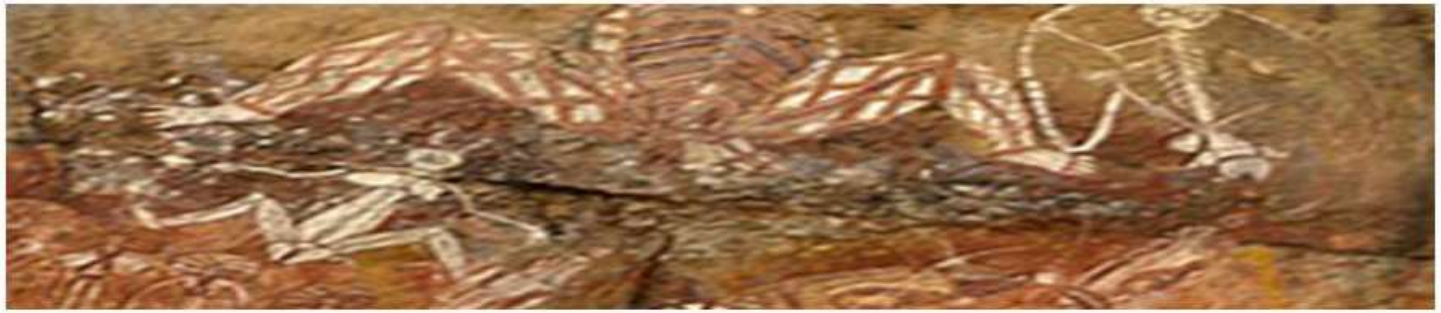

Найди 5 отличий

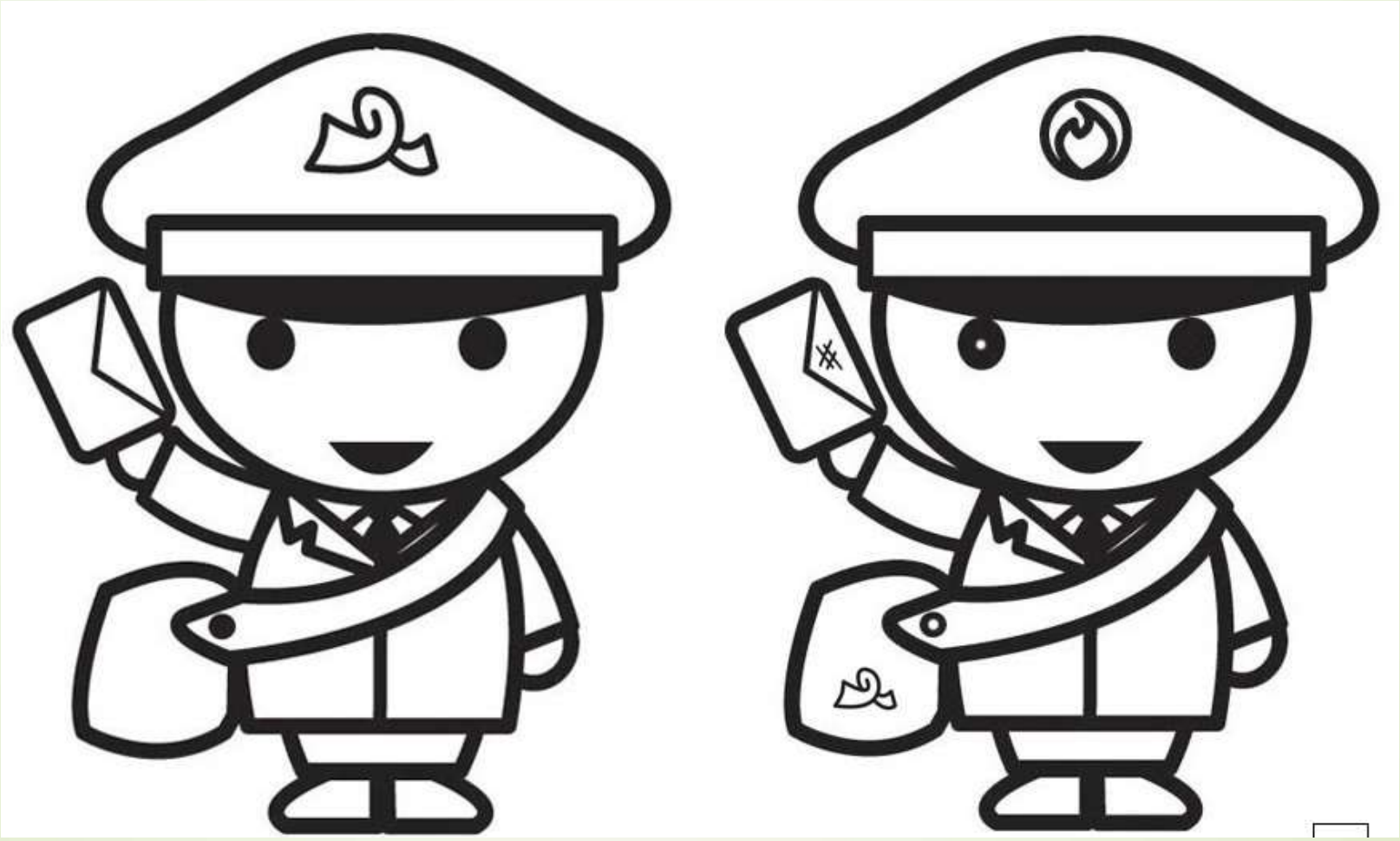

Найди 5 отличий

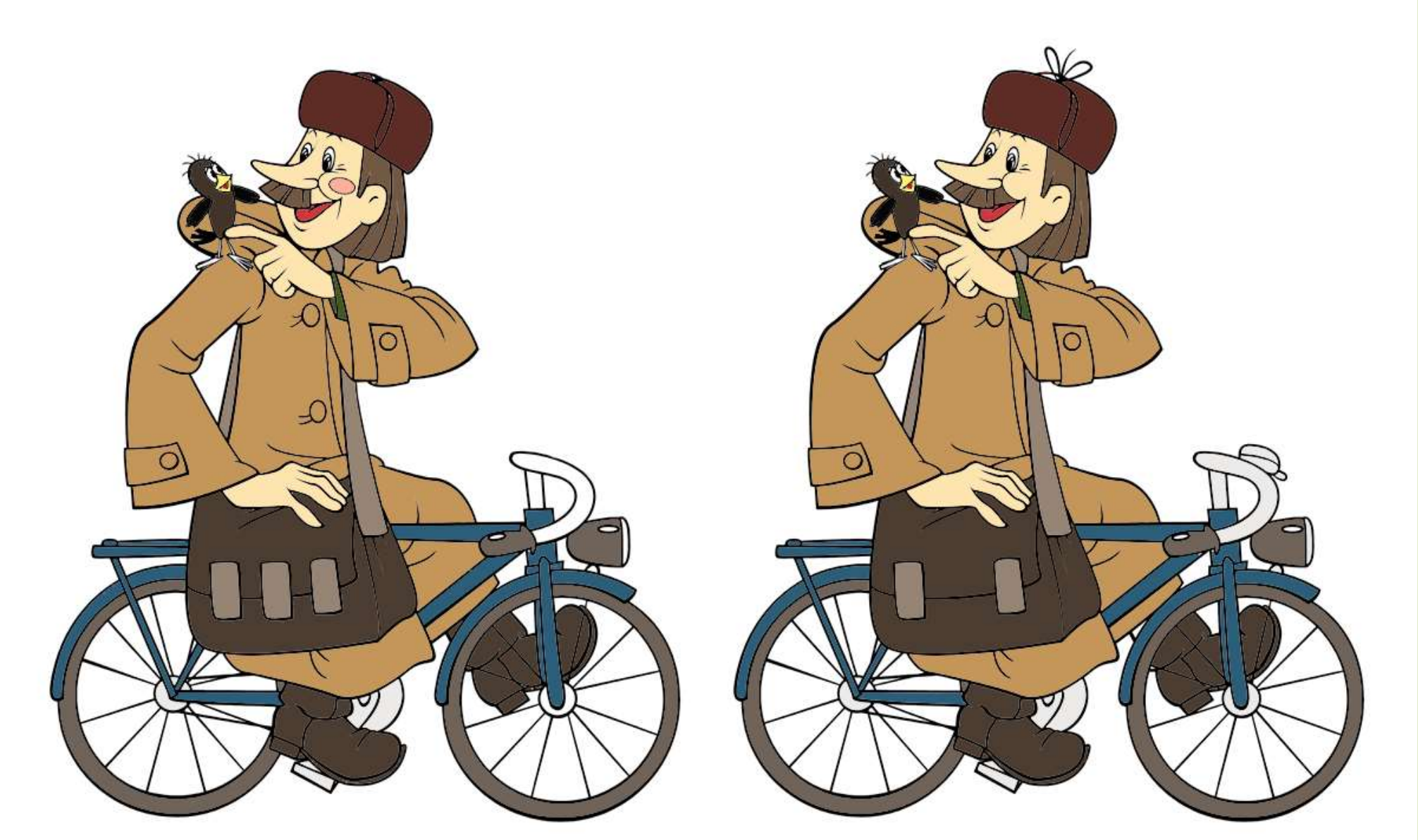

Вопросы от почтальона Печкина

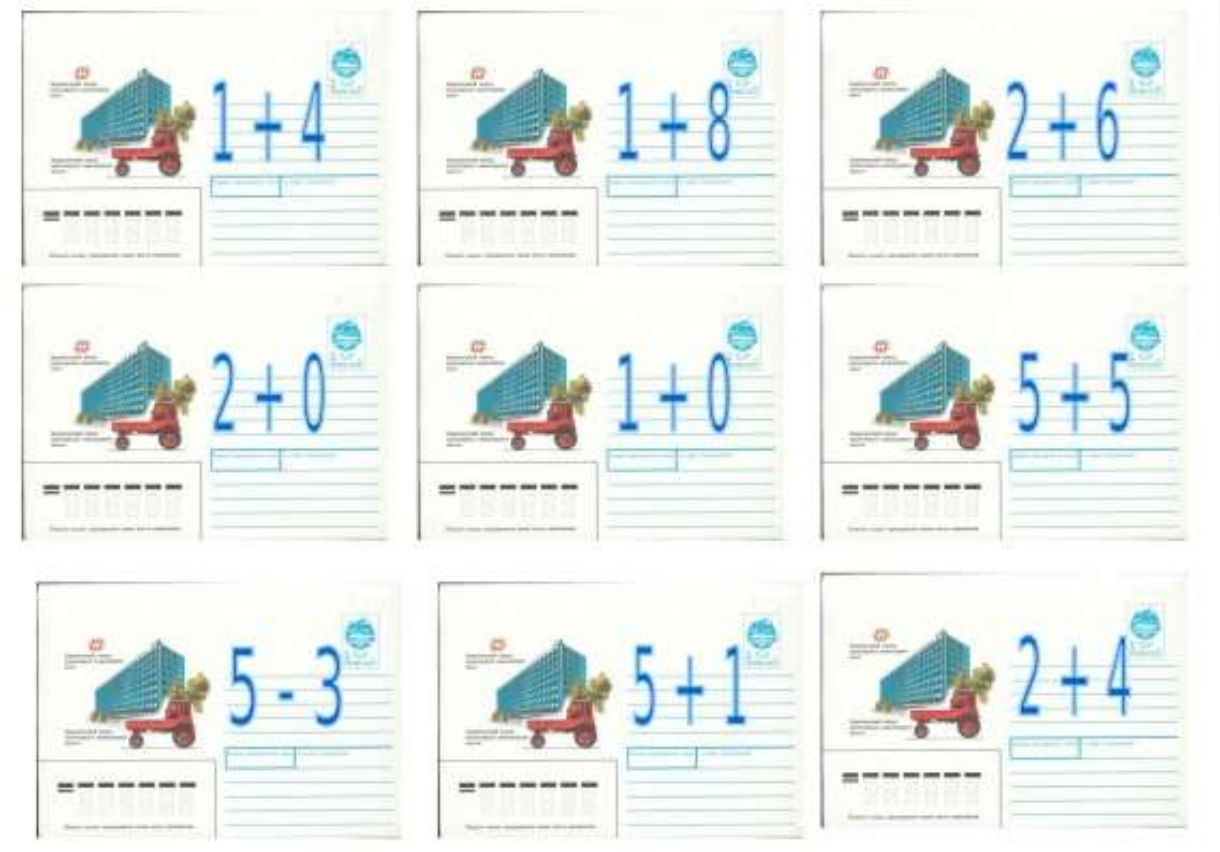

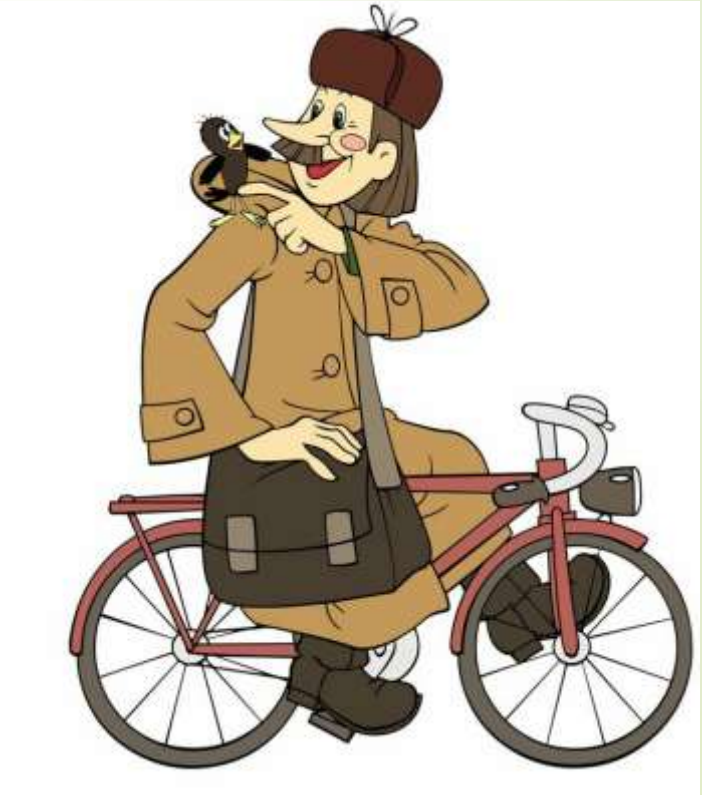

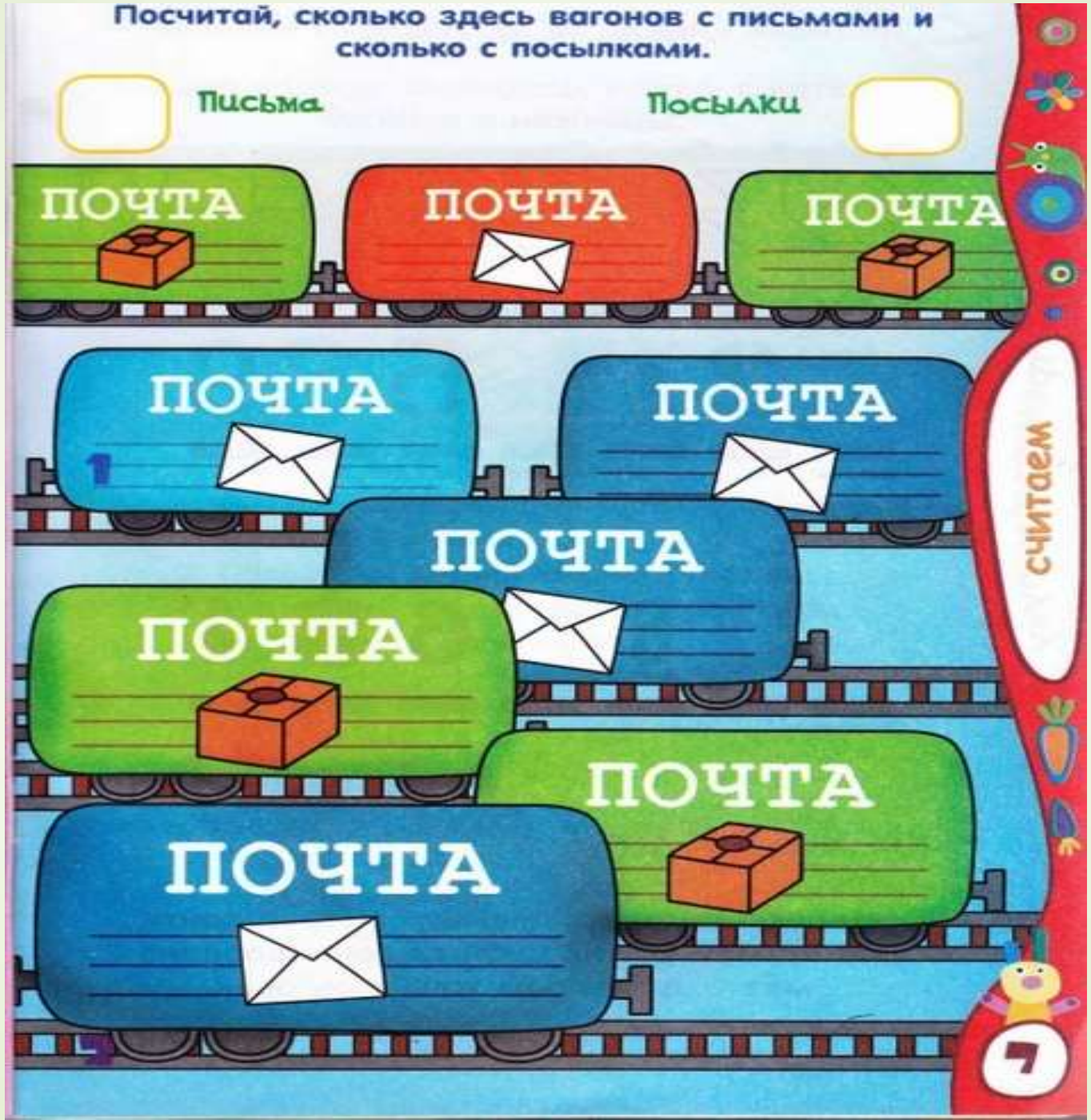
Посчитай, сколько здесь вагонов с письмами и сколько с посылками.
Письма
Посылки
ПОЧТА
ПОЧТА
ПОЧТА
ПОЧТА
ПОЧТА
ПОЧТА
ПОЧТА
ПОЧТА
ПОЧТА
1
считаем
7

Сколько треугольников? (8)

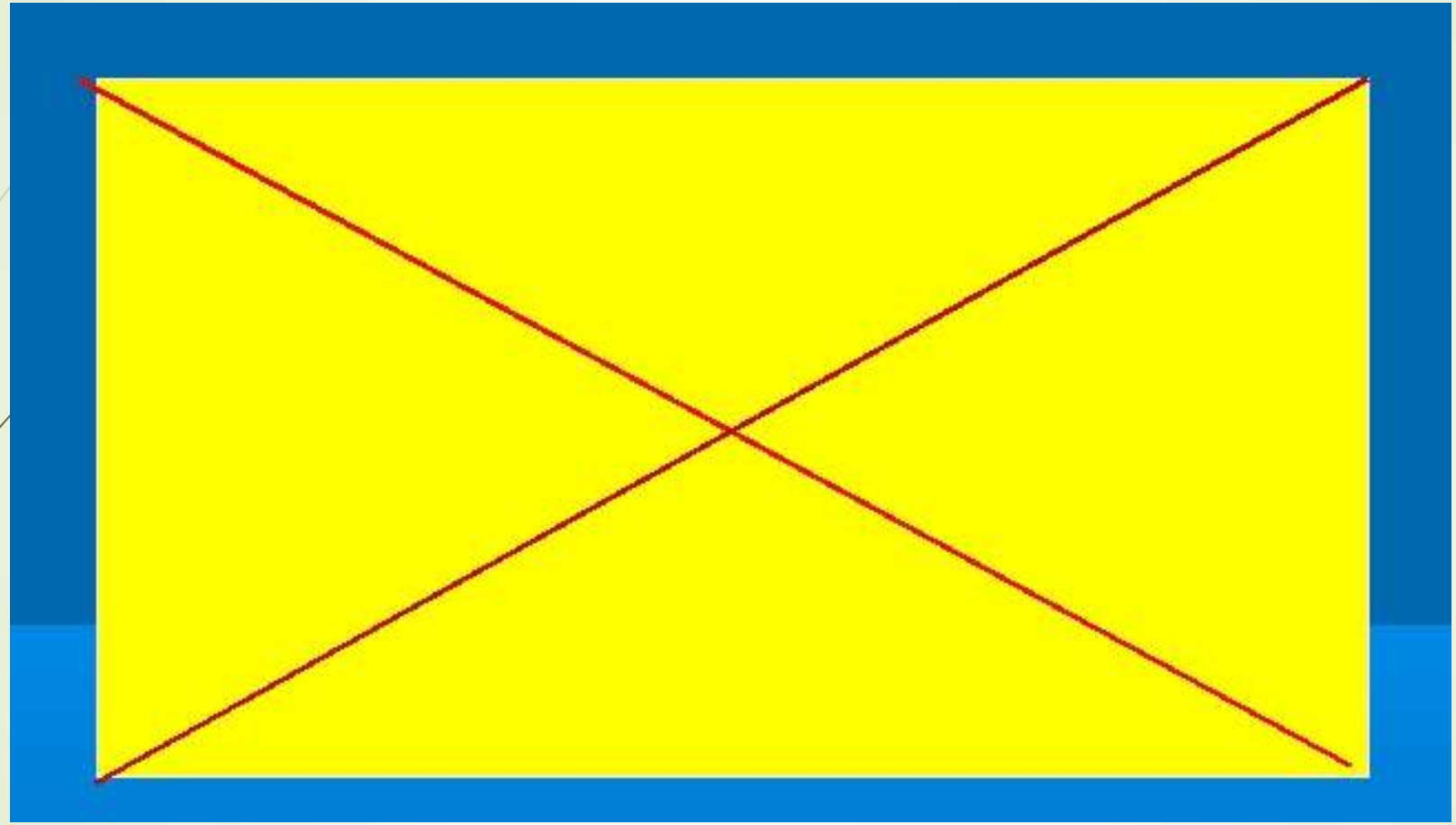

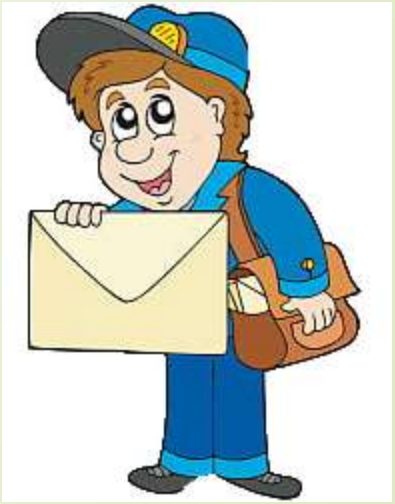

Назовите соседей

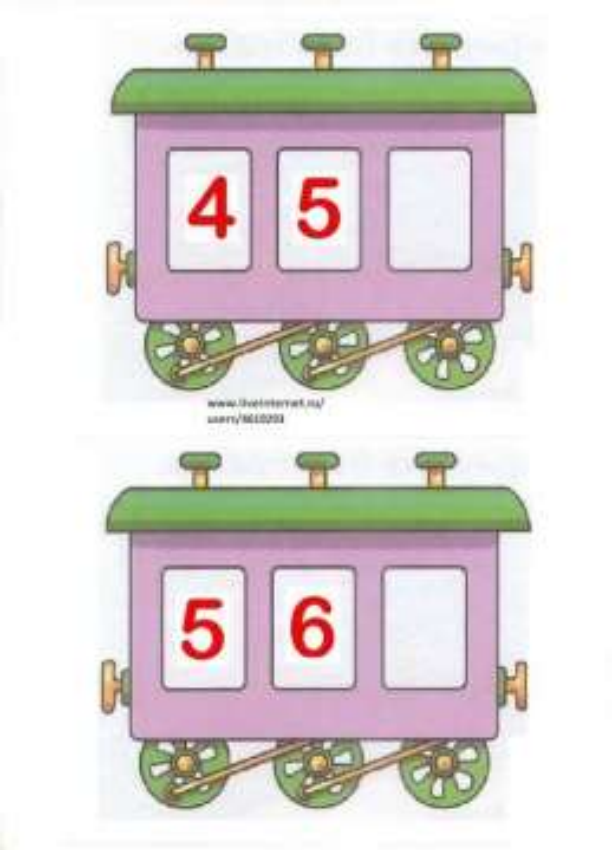

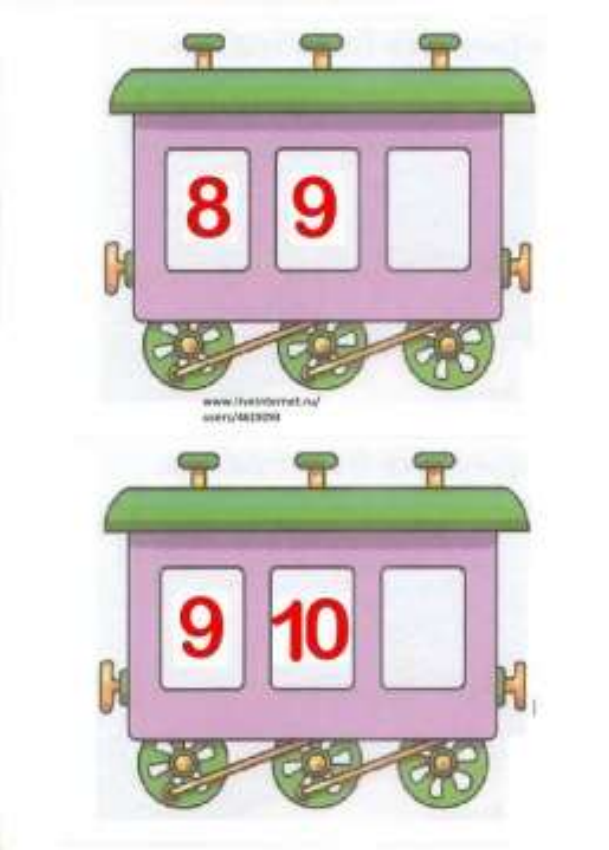

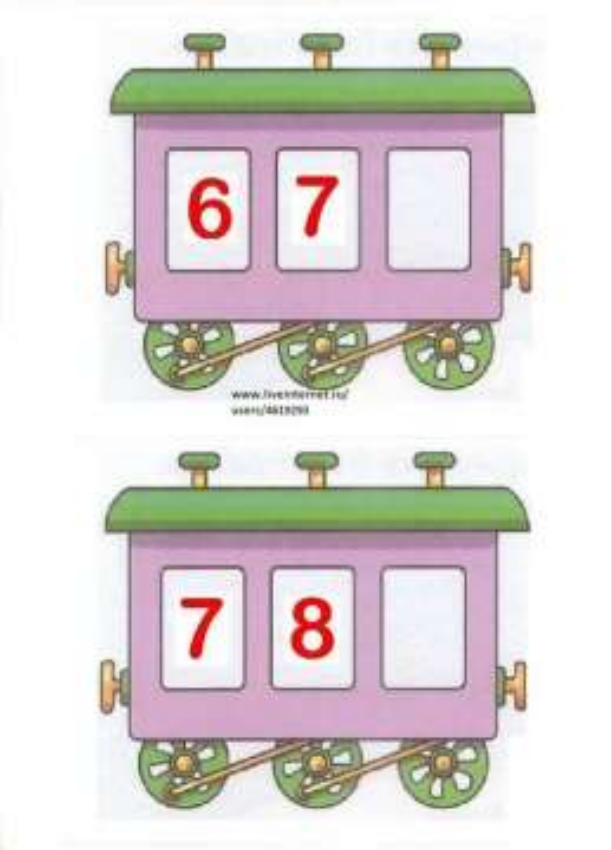

Рисуй по клеточкам

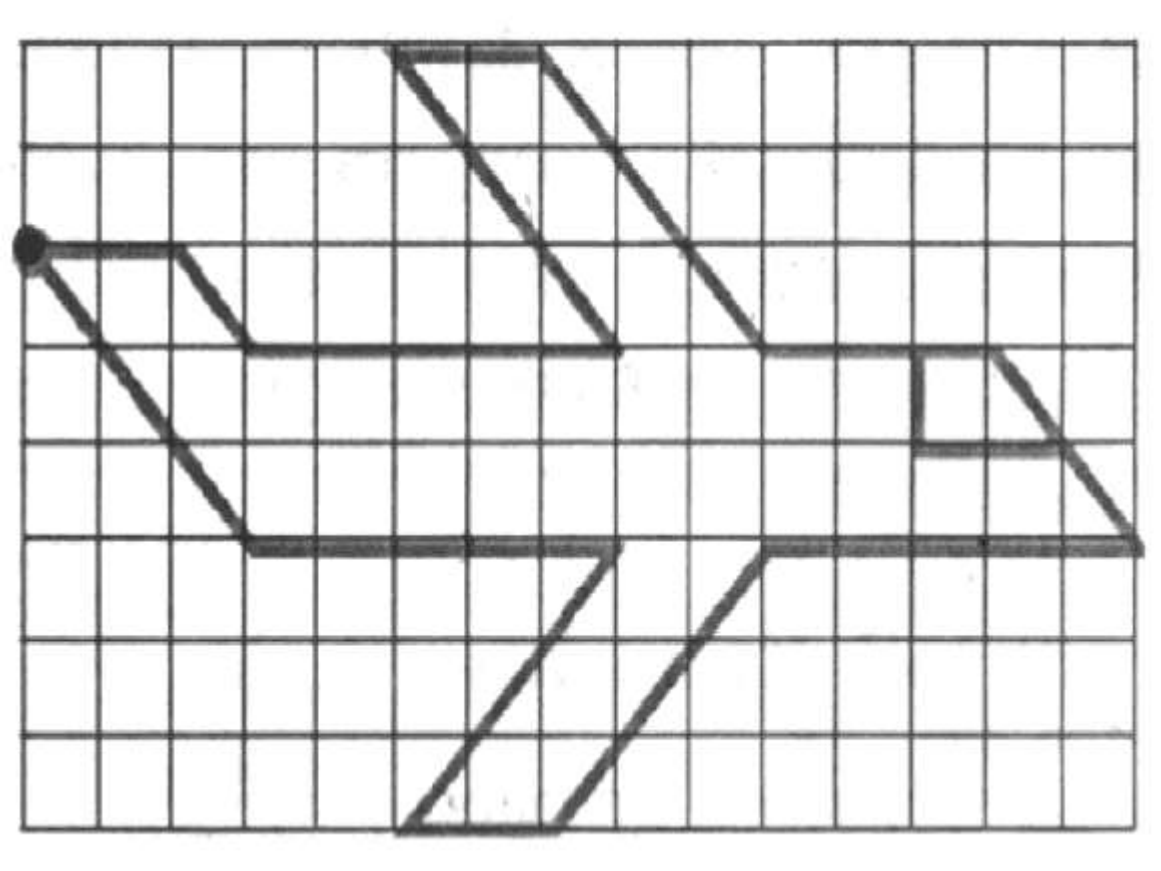

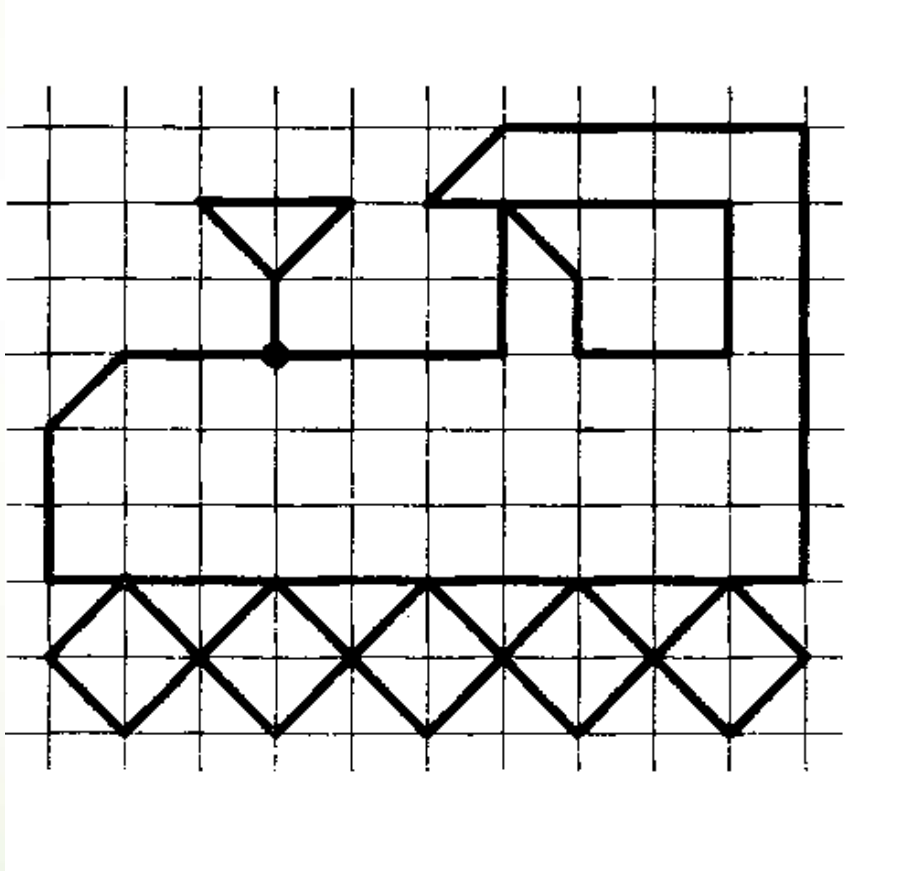

Графический диктант

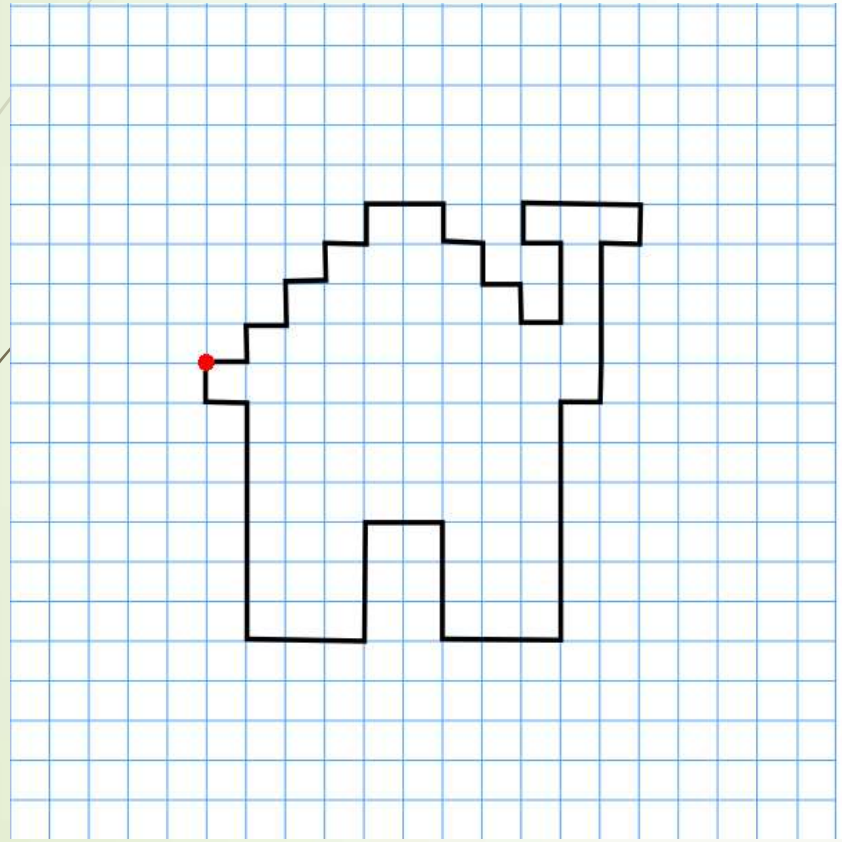

Отступить 4 клетки вниз.
1 право; 1 верх; 1 право; 1 верх; 1 право;
1 верх; 1 право; 1 верх; 2 право; 1 низ;
1 право; 1 низ; 1 право; 1 низ; 1 право;
2 верх; 1 лево; 1 верх; 3 право; 1 низ;
1 лево; 4 низ; 1 лево; 6 низ; 3 лево;
3 верх; 2 лево; 3 вниз; 3 лево; 6 верх;
1 лево; 1 верх.

Спасибо большое за сотрудничество !

- Ждем ваших фотографий

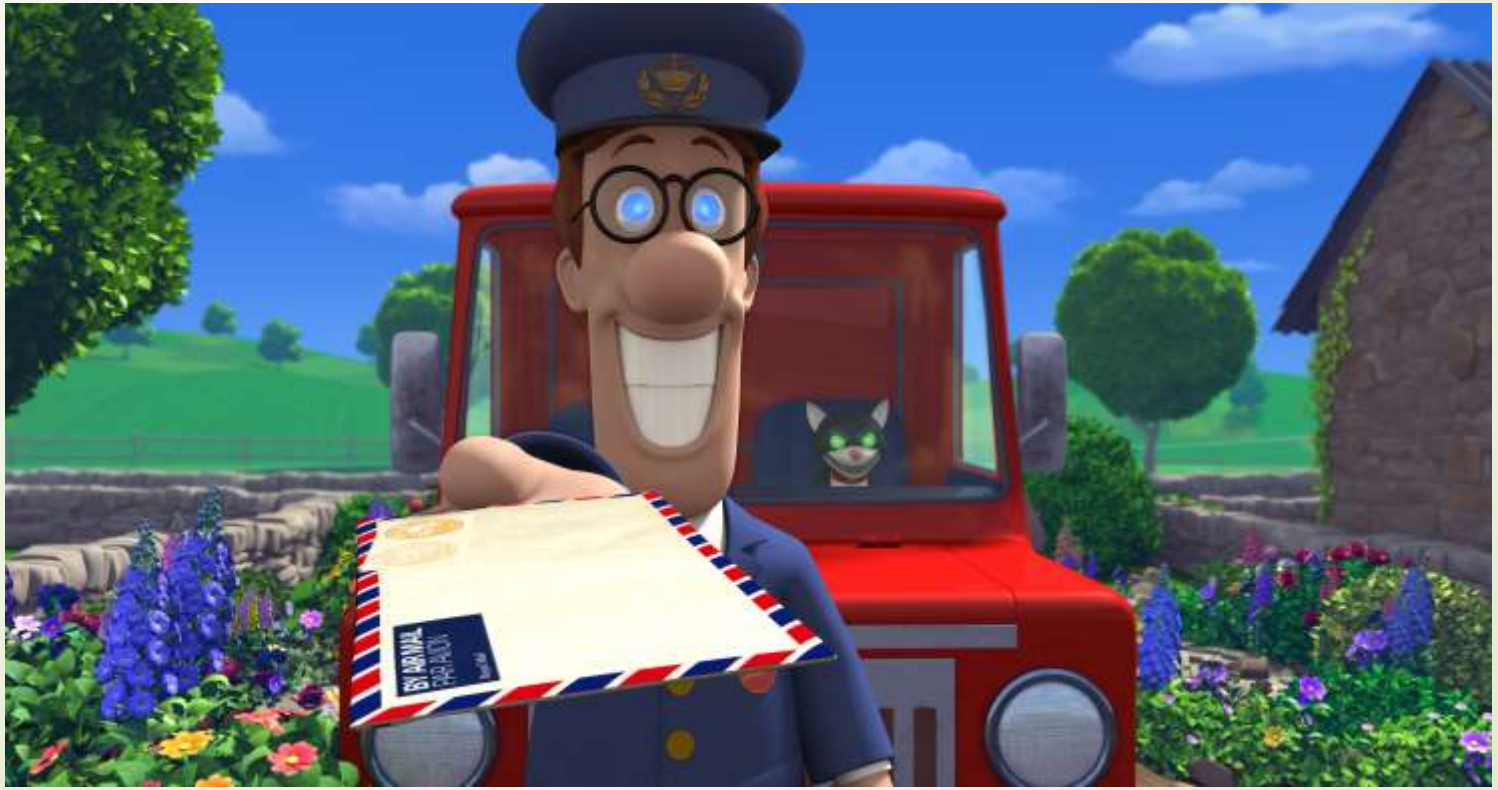